CONTENANCE	Séquence 2	Séance 1
GS	TRACE ÉCRITE	

	Pour chaque paire de récipients, lequel peut contenir le plus d'eau ?
	La tasse peut contenir plus d'eau que la bouteille.